计算机考前冲刺卷(一)

第Ⅰ卷

一、单项选择题(本大题共 20 小题,每小题 1 分,共 20 分)在每小题列出的四个备选项中只有一个是符合题目要求的,请将其选出并将答题卡的相应代码涂黑。

1. 第一台数字电子计算机(　　)在美国宾夕法尼亚大学诞生。

A. EDVAC　　B. ENIAC

C. EDSAC　　D. 银河Ⅰ号

2. 智能检索系统是计算机在(　　)方面的研究。

A. 计算机辅助设计　　B. 数据处理

C. 人工智能　　D. 多媒体技术

3. 某汉字的区位码是 5448,它的机内码是(　　)。

A. D6 D0H　　B. E5 E0H

C. E5 D0H　　D. D5 E0H

4. 下列设备中,属于输入设备的是(　　)。

A. 扫描仪　　B. 显示器

C. 音箱　　D. 打印机

5. 下列有关算法和程序关系的叙述中,正确的是(　　)。

A. 算法与程序是一一对应的

B. 算法必须使用程序设计语言进行描述

C. 算法是程序的简化

D. 程序是算法的具体实现

6. 结构化程序设计方法的三种基本结构为(　　)。

A. 顺序、选择和循环　　B. 模块、过程和函数

C. 当型、直到型和过程　　D. 顺序、选择和转向

7. 在 Windows 7 中,将文件在不同驱动器之间移动,应使用的操作为(　　)。

A. 鼠标直接拖动

B. 按住 Ctrl 键+鼠标拖动

C. 按住 Shift 键+鼠标拖动

D. 选定要移动的文件后按 Ctrl+C 组合键,再打开目标文件夹按 Ctrl+V 组合键

8. 下列关于磁盘的根目录的描述中,不正确的是(　　)。

A. 同一个磁盘可创建多个根目录

B. 根目录在磁盘格式化时产生

C. 磁盘的第一级文件夹称为根文件夹,也称为根目录

D. 根目录既可以存放文件也可以存放文件夹

9. 下列有关 Windows 菜单命令的说法中,不正确的是(　　)。

A. 命令前带有符号"√"表示该命令有效

B. 带省略号(…)的命令执行后会打开一个对话框

C. 命令呈暗淡的颜色,表示相应的程序被破坏

D. 当鼠标指向带黑三角符号的菜单项时,会弹出相关级联菜单

10. 在使用 Word 文本编辑软件时,要把已输入的文章中所有出现的"人工智能"一次性全部改成"AI",应选择的命令是(　　)。

A. 英文转换　　B. 改写

C. 自动更正　　D. 替换

11. 在 Excel 2010 中,将单元格 E1 中的公式 SUM(A1:D1)复制到单元格 E2 中,则单元格 E2 中的公式应为(　　)。

A. SUM(A1:D1)　　B. SUM(B1:E1)

C. SUM(A2:D2)　　D. SUM(A2:E1)

12. 选中一张幻灯片,然后按住鼠标左键并拖动到其他位置,是对幻灯片进行(　　)操作。

A. 移动　　B. 复制

C. 删除　　D. 插入

13. (　　)是指拥有数据库技术支持的计算机系统,它可以实现有组织地、动态地存储大量相关数据,提供数据处理和信息资源共享服务。

A. 数据库系统　　B. 数据库管理系统

C. 数据库技术　　D. 数据库设计

14. 下列有关 IP 地址的说法不正确的是(　　)。

A. IP 地址是联网主机的网络号　　B. IP 地址可由用户任意指定

C. IP 地址由主机名和域名组成　　D. IP 地址由 32 个二进制位组成

15. 下列网络设备中,能够对传输的数据包进行路径选择的是(　　)。

A. 路由器　　B. 集线器

C. 网卡　　D. 中继器

16. 在 HTML 中,正文主体标记为(　　)。

A. <body>…</body)　　B. <a>…

C. <html>…</html>　　D. <head>…</head>

17. 下列关于位图与矢量图的叙述中，正确的是(　　)。

A. 相对于位图而言，矢量图占用的存储空间较大

B. 位图放大后不会变模糊，矢量图放大后会变模糊

C. 矢量图和位图不能相互交换

D. 图像的分辨率是位图的一个重要指标，而矢量图与分辨率无关

18. 一幅分辨率为 1 280×1 024 的 8∶8∶8 的 RGB 彩色图像，其存储容量约为(　　)MB。

A. 2.34　　B. 3.75

C. 30　　D. 1.2

19. 下列常见的网络威胁中，不属于信息泄露的是(　　)。

A. 数据窃听　　B. 种入木马

C. 拒绝服务攻击　　D. 偷窃用户账号

20. 手机导航能实时提示前方路况，主要体现了大数据的(　　)特征。

A. 数据体量巨大　　B. 速度快

C. 数据类型多　　D. 价值密度低

二、多项选择题(本大题共 10 小题，每小题 2 分，共 20 分)在每小题列出的四个备选项中至少有两个是符合题目要求的，请将其选出并将答题卡的相应代码涂黑。少涂得 1 分，涂错、多涂或未涂均无分。

21. 微型计算机系统包含(　　)部分。

A. 硬件系统　　B. 信息系统

C. 软件系统　　D. 系统软件

22. 根据计算机的用途划分，可将计算机分为(　　)。

A. 模拟计算机　　B. 数字计算机

C. 通用计算机　　D. 专用计算机

23. 有关结构化程序设计的特点，以下说法正确的是(　　)。

A. 结构简单清晰，可读性好

B. 采用自顶向下，逐步细化的设计原则

C. 数据和对数据的操作是合在一起的，方便操作

D. 相比于面向对象程序设计方法，结构化程序设计方法的程序可重用性差

24. 以下关于 Windows 中“任务栏”的说法中，正确的有(　　)。

A. 在“任务栏”中有“开始”按钮

B. 当关闭“程序”窗口时，“任务栏”也随之消失

C. 通过“任务栏”可实现任务切换

D. “任务栏”始终显示在屏幕底端

25. 关于 Word 文档的“保存”与“另存为”命令，下列叙述中正确的有(　　)。

A. 保存新文档时，“保存”与“另存为”的作用相同

B. 保存旧文档时，“保存”与“另存为”的作用不同

C. “保存”命令只能保存新文档，“另存为”命令只能保存旧文档

D. 利用 Word 保存的任何文档，都无法再用写字板打开

26. 计算机网络的主要功能包括(　　)。

A. 数据通信　　B. 资源共享

C. 分布式处理　　D. 提高系统执行速度

27. 下列属于视频文件格式的有(　　)。

A. MIDI　　B. MP4

C. AVI　　D. WMA

28. 人为的恶意攻击分为被动攻击和主动攻击，以下攻击类型中属于主动攻击的有(　　)。

A. 数据窃听　　B. 数据篡改及破坏

C. 身份假冒　　D. 数据流分析

29. 下列有关信息安全的叙述，正确的是(　　)。

A. 偶然事故没有明显的恶意企图和目的

B. 网络硬件的安全隐患属于网络结构隐患

C. 使用指纹识别技术可以保证个人信息的绝对安全

D. 计算机病毒可通过 E-mail 进行传播

30. 小王在候车室等车期间，通过语音输入的方式在手机上查询公交车的位置以及到站时间，这一过程主要用到了(　　)技术。

A. 人工智能　　B. 大数据

C. 物联网　　D. 区块链

三、判断题(本大题共 10 小题，每小题 1 分，共 10 分)

31. 目前计算机应用最广泛的领域是科学计算。　(　　)

A. 正确　　B. 错误

32. 在汉字输入法中，区位码输入法不存在重码。　(　　)

A. 正确　　B. 错误

33. 汇编语言是独立于机器的语言，可移植性较好。　(　　)

A. 正确　　B. 错误

34. Windows 7 系统中提供了两种通配符，即“?”和“#”。　(　　)

A. 正确　　B. 错误

35. 在任何时刻，Aces 2010 只能打开一个数据库，每一个数据库中可以拥有众多的表。

A. 正确　　B. 错误

36. 图像可分为矢量图和位图，其中矢量图形由一组指令组成。（　　）

A. 正确　　B. 错误

37. 网络传输介质中，传输速率最高的是光纤。（　　）

A. 正确　　B. 错误

38. IP 地址 202.198.7.21 属于 C 类地址。（　　）

A. 正确　　B. 错误

39. 计算机病毒可通过网络和 U 盘传播。（　　）

A. 正确　　B. 错误

40. 虚拟专用网是构建在公共网络上的，其目的是给企业提供安全、可靠和可管理的私有专用网络。（　　）

A. 正确　　B. 错误

第Ⅱ卷

四、填空题（本大题共 10 小题，每小题 1 分，共 10 分）

41. 访问一次内存储器所花的时间称为_____。

42. 与八进制数 67.52 等值的十六进制数是_____。

43.

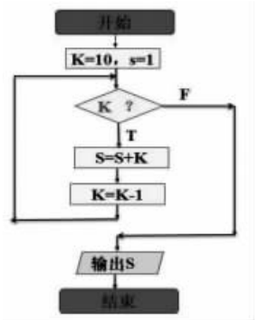

图 1

如图 1 所示，S 的输出值为 20，条件为_____。

44. 在 Word 2010 中，可以通过按_____键删除插入点后面的字符。

45. 在 Excel 2010 中，在默认状态下输入文本内容，则其水平对齐方式为_____。

46. 用于删除表结构的 SQL 命令是_____。

47. 在 HTML 中，创建超链接的使用标记是_____。

48. 使用_____命令用于检查当前 TCP/IP 网络中的配置情况，可显示本机的主机名、物理地址等配置参数。

49. 将带有无线网卡的计算机介入无线网络的设备是_____。

50. _____就是在信息活动领域中，利用计算机信息系统或计算机信息知识作为手段，或者针对计算机信息系统，对国家、团体或个人造成危害，依据法律规定，应当予以刑罚处罚的行为。

五、操作题（本大题共 15 小题，每小题 2 分，共 30 分）

（一）Word 操作题

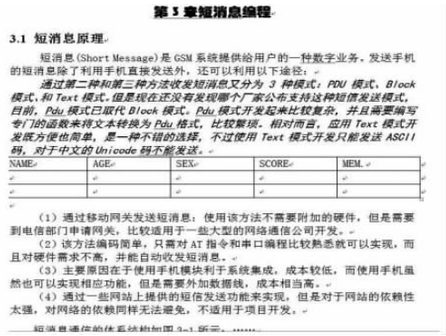

李老师要使用 Word 2010 制作一个结果如图 2 所示的文档。请结合所学知识回答下列问题。

第 3 章短消息编程

3.1 短消息原理

短消息（Short Message）是 GSM 系统提供给用户的一种数字业务。发送手机的短消息除了利用手机直接发送外，还可以利用以下途径：

通过第二种和第三种方法收发短消息又分为 3 种模式：PDU 模式、Block 模式、和 Text 模式。但是现在还没有发现哪个厂家公布支持这种短信发送模式，目前，Pdu 模式已取代 Block 模式。Pdu 模式开发起来比较复杂，并且需要编写专门的函数来将文本转换为 Pdu 格式，比较繁琐。相对而言，应用 Text 模式开发既方便也简单，是一种不错的选择，不过使用 Text 模式开发只能发送 ASCII 码，对于中文的 Unicode 码不能发送。

NAME	AGE	SEX	SCORE	MEM.

（1）通过移动网关发送短消息：使用该方法不需要附加的硬件，但是需要到电信部门申请网关，比较适用于一些大型的网络通信公司开发。

（2）该方法编码简单，只需对 AT 指令和串口编程比较熟悉就可以实现，而且对硬件需求不高，并能自动收发短消息。

（3）主要原因在于使用手机模块利于系统集成，成本较低，而使用手机虽然也可以实现相应功能，但是需要外加数据线，成本相当高。

（4）通过一些网站上提供的短信发送功能来实现，但是对于网站的依赖性太强，对网络的依赖同样无法避免，不适用于项目开发。

图 2

51. 如图 2 所示，在文档中有一个表格，其宽度超过了纸张的正常宽度，下列操作最优的是（　　）。

A. 在“页面布局”选项卡中设置纸张方向为“横向”

B. 重新制作一个表格，将表格内容文字设为竖向

C. 在表格页的前后各插入一个分节符，将表格页的纸张方向设为横向，以满足表格

D. 将表格列的宽度缩少

52. 想将第六段的文本转化为和第三段相同的格式，使用（　　）功能最为方便。

A. 选中第三段，使用“格式刷”功能

B. 选定第六段，使用“字体”“字号”等按钮功能

C. 选定第三段，利用“剪贴板”的“复制”按钮

D. 选中第六段，使用“开始”选项卡下的“样式”功能

53. 要使得第三段文本之间的距离增大，下列操作最优的是（　　）。

A. 在第三段每个文本之间插入两个空格

B. 选中第三段，使用“段落”对话框中的“行距”调整

C. 选中第三段，使用“段落”组中的“分散对齐”按钮

D. 选中第三段，使用“字体”对话框中的“字符间距”功能调整。

54. 如果想让中间部分的多级编号部分的某一个段落级别降低一个档次，应该（　　）。

A. 直接按 Tab 键

B. 先单击该段落定位后，再按 Tab 键

C 选定该段落后，单击“开始”选项卡的“降级”按钮

D. 按住键盘的 Shift 键，再按 Tab 键

55. 如果想要去掉表格的线条并保留表格中的文本，最简单的方法是(　　)。

A. 单击表格，在“表格工具－布局”选项卡中单击“转换为文本”按钮

B. 选中整个表格，在“表格工具－设计”选项卡中将线条颜色换成和底色相同的颜色

C. 选定整个表格，单击“表格工具－布局”选项卡中的“删除单元格”按钮

D. 使用橡皮擦擦除表格中的所有线条。

56. 该论文的评阅人给出了对论文的修改意见(以批注形式)，为了让评阅人清楚看到修改人对文档的修改情况，论文修改者最好使用“审阅”选项卡的_____按钮的功能。

(二)Excel 操作题

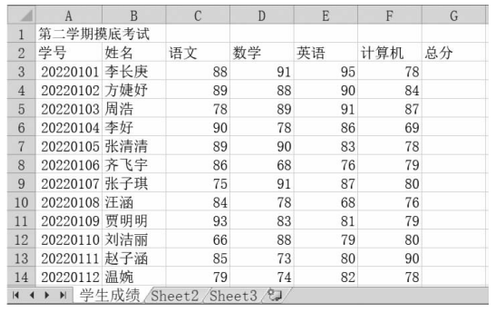

张老师使用 Excel 2010 对本班 32 名学生的第二学期摸底测试成绩进行了处理，其中该成绩表的部分截图如图 3 所示。请结合所学知识回答下列问题。

	A	B	C	D	E	F	G
1	第二学期摸底考试						
2	学号	姓名	语文	数学	英语	计算机	总分
3	20220101	李长庚	88	91	95	78	
4	20220102	方婕妤	89	88	90	84	
5	20220103	周浩	78	89	91	87	
6	20220104	李好	90	78	86	69	
7	20220105	张清清	89	90	83	78	
8	20220106	齐飞宇	86	68	76	79	
9	20220107	张子琪	75	91	87	80	
10	20220108	汪涵	84	78	68	76	
11	20220109	贾明明	93	83	81	79	
12	20220110	刘洁丽	66	88	79	80	
13	20220111	赵子涵	85	73	80	90	
14	20220112	温婉	79	74	82	78	

学生成绩 Sheet2 Sheet3

图 3

57. 要将工作表“学生成绩”中 A1 单元格的内容“第二学期摸底测试成绩表”在 A1:G1 单元格区域中水平居中显示，下列操作可行的是(　　)。

A. 选中 A1:G1 单元格区域，在“开始”选项卡“对齐方式”组选择“合并单元格”

B. 选中 A1:G1 单元格区域，在“开始”选项卡“对齐方式”组选择“跨越合并”

C. 选中 A1:G1 单元格区域，在“开始”选项卡“对齐方式”组选择“合并后居中”

D. 选中 A1:G1 单元格区域，在“开始”选项卡“对齐方式”组打开“设置单元格格式”对话框，选择“水平对齐”下的“居中”

58. 要将工作表的名称由“学生成绩”改为“第二学期摸底测试”，下列操作不可行的是(　　)。

A. 双击工作表名称，输入“第二学期摸底测试”

B. 单击工作表名称，按下 F2，输入“第二学期摸底测试”

C. 右击工作表名称，选择“重命名”命令，输入“第二学期摸底测试”

D. 单击工作表名称，在“开始”选项卡“单元格”组选择“格式”→“重命名工作表”命令，输入“第二学期摸底测试”

59. 若想找出英语成绩为 77 分的学生，可执行的操作是(　　)。

A. 选中 E 列，执行“编辑”→“排序和筛选”→“筛选”命令

B. 选中 E 列，执行“编辑”→“排序和筛选”→“降序”命令

C. 选中工作表数据区域，执行“编辑”→“排序和筛选”→“筛选”命令

D. 选中工作表数据区域，执行“编辑”→“排序和筛选”→“降序”命令

60. 张老师想使用函数得到本班每个学生的总分，则可以在 G3 单元格中输入公式(　　)。

A. SUM(C1:F1)　　B. SUM(C1,F1)

C. =SUM(C1,F1)　　D. =SUM(C1:F1)

61. 若不小心将 F3 单元格中数据删除，则在 G3 单元格中会显示(　　)。

A. #REF!　　B. #NAME?

C. NUM　　D. #DIV/0!

62. 要想隐藏当前工作簿窗口，应使用(　　)选项卡下命令。

A. 视图　　B. 页面布局

C. 开始　　D. 审阅

(三)PowerPoint 操作题

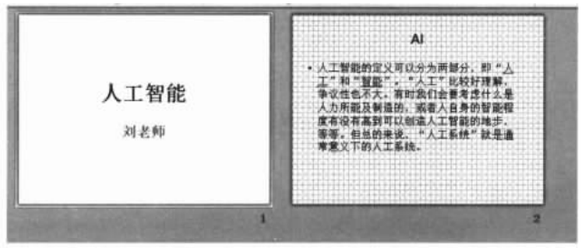

图 4

刘老师为课堂教学制作了一个 PowerPoint 2010 演示文稿，如图 4 所示。请结合所学知识，回答下列问题。

63. 将第一张幻灯片的版式更改为“仅标题”，下列操作正确的是(　　)。

A. 选中第一张幻灯片，选择“开始”选项卡“幻灯片”组，右击“版式”命令，在弹出的下拉列表中选择“仅标题”命令

B. 单击第一张幻灯片，在弹出的快捷菜单中选择“版式”→“仅标题”命令

C. 选中第一张幻灯片，选择“开始”选项卡“幻灯片”组，单击“版式”按钮，在弹出的下拉列表中选择“仅标题”命令

D. 双击第一张幻灯片，在弹出的快捷菜单中选择“版式”→“仅标题”命令

64. 将第二张幻灯片的背景图案设置为“虚线网格”，在“设置背景格式”对话框中应选择(　　)。

A. 纯色填充　　B. 渐变填充

C. 图片或纹理填充　　D. 图案填充

65. 刘老师在放映演示文稿之前，可以利用 PowerPoint 的(　　)功能对演示文稿的总放映时长进行设置。

A. 自定义动画　　B. 排练计时

C. 切换　　D. 动作按钮

六、综合运用题(本大题共 10 小题，每小题 1 分，共 10 分)请在答题卡各题目指定区域内，将第 66～75 小题答题卡的相应代码涂黑。

宏发公司经销部处的小张每月负责本部门考勤表及考勤卡，根据公司制度审查员工的加班工时或出差费用，计算、编制员工工资表，并对工资表进行相应的数据统计。请结合以下三种情景回答相关问题。

(一)小张统计了公司员工的信息，如图 5 所示。对于公司 2022 年 3 月份的工资管理报表，需要的统计规则有：2022 年 3 月工作日总计 25 天，全勤的员工才有全勤奖；经理的奖金为 200 元/天，副经理的奖金为 150 元/天，职员的奖金为 100 元/天。

	A	B	C	D	E	F	G	H	I	J
1	宏发公司销售部3月工资管理报表									
2	工号	姓名	职务	所属部门	基本工资	出勤天数	奖金/天	全勤奖	差旅补助	应发工资
3	HF001	陈紫藏	职员	第一经销处	5200.56	22				
4	HF002	冯力	职员	第二经销处	4958.00	23				
5	HF003	李伟	经理	第一经销处	8000.00	25				
6	HF004	钱伟	职员	第三经销处	6300.00	23				
7	HF005	孙小萌	经理	第三经销处	8000.00	25				
8	HF006	王宇	副经理	第二经销处	7500.00	24			200	
9	HF007	吴一	职员	第三经销处	5600.00	20				
10	HF008	张继亮	经理	第二经销处	8000.00	23				
11	HF009	赵有江	职员	第三经销处	6300.00	25				
12	HF010	郑海涛	职员	第二经销处	5200.56	23			150	
13	HF011	周海英	职员	第三经销处	5600.00	25				
14	HF012	成诺函	职员	第一经销处	6300.00	22				

图 5

66. 若想计算不同职位员工所得奖金，下列操作最优的是(　　)。

A. 在 G3 单元格中输入公式“=IF(C3="经理",200,IF(C3="职员",150,100))”，然后拉动填充柄至 G14 单元格

B. 在 G3 单元格中输入公式“=IF(C3="经理",200,IF(C3="副经理",150,100))”，然后拉动填充柄至 G14 单元格

C. 在 G3 单元格中输入公式“=IF(C3="经理",200,IF(C3="职员",150,100))”，然后复制公式到 G14 单元格

D. 在 G3 单元格中输入公式“=IF(C3="经理",200,IF(C3="副经理",150,100))”，然后复制公式到 GF14 单元格

67. 若想计算“应发工资”列的数据，使用的函数是(　　)。

A. AVERAGE　　B. SUM

C. SUMIFS　　D. MAX

68. 小张为了查询到本季度销售冠军，发放销售奖金，根据各部门提供的数据建立了“产品销售情况表”工作表，统计公司三个经销处的产品季度销售金额，如图 6 所示，下列操作最优的是(　　)。

	A	B	C	D	E	F	G
1	产品销售情况表						
2	销售部门	商品名称	月份	单价（元）	销售数量（台）	销售金额（元）	负责人
3	第一经销处	索尼-EA35	1月份	¥4,599.00	100	¥459,900.00	陈紫藏
4	第二经销处	联想-Y460	1月份	¥5,799.00	69	¥400,131.00	冯力
5	第三经销处	华硕-A42	1月份	¥4,069.00	85	¥345,865.00	钱伟
6	第一经销处	华硕-A42	1月份	¥4,069.00	75	¥305,175.00	李伟
7	第三经销处	联想-Y460	1月份	¥5,799.00	50	¥289,950.00	孙小萌
8	第二经销处	华硕-A42	2月份	¥4,069.00	120	¥488,280.00	王宇
9	第二经销处	索尼-EA35	2月份	¥4,599.00	100	¥459,900.00	冯力
10	第二经销处	惠普-CQ42	2月份	¥4,369.00	100	¥436,900.00	郑海涛
11	第一经销处	华硕-A42	2月份	¥4,069.00	102	¥415,038.00	成诺函
12	第三经销处	联想-Y460	2月份	¥5,799.00	69	¥400,131.00	吴一
13	第一经销处	索尼-EB35	2月份	¥4,750.00	80	¥380,000.00	李伟
14	第一经销处	索尼-EB35	3月份	¥4,750.00	100	¥475,000.00	成诺函
15	第三经销处	索尼-EA35	3月份	¥4,599.00	100	¥459,900.00	赵有江
16	第三经销处	华硕-A42	3月份	¥4,069.00	102	¥415,038.00	周海英
17	第一经销处	华硕-A42	3月份	¥4,069.00	82	¥333,658.00	陈紫藏
18	第二经销处	惠普-CQ42	3月份	¥4,369.00	70	¥305,830.00	张继亮

图 6

A. 以“商品名称”“负责人”和“月份”为分类字段进行分类汇总

B. 以“销售金额(元)”为主要关键字，自定义降序排序

C. 以“负责人”和“月份”为行标签，以“商品名称”为列标签创建数据透视表，然后以“销售金额(元)”降序排序

D. 以“负责人”和“月份”为行标签，以“商品名称”为列标签创建数据透视表，然后以“销售金额(元)”升序排序

(二)小张将“产品销售情况表”工作表中的数据导入到 Word 文档中，生成“2021 年第一季度销售会议报告”。

69. 将 Excel 工作表中的数据导入 Word 文档中，下列操作最优的是(　　)。

A. 执行“插入”→“表格”→“Excel 电子表格”命令，然后输入文本

B. 执行“插入”→“文本”→“对象”命令，打开“对象”对话框，选择 Excel 工作表 C. 执行“插入”→“插图”→“图表”命令，然后输入文本

D. 直接将 Excel 工作表中的数据复制粘贴到 Word 文档中

70. 若想将表格与文档其他内容分页显示，下列操作方法可实现的是(　　)。

①将光标放置在表格前，执行“插入”→“页”→“分页”命令

②将光标放置在表格前，执行“页面布局”→“页面设置”→“分隔符”→“下一页”命令

③将光标放置在表格后，执行“页面布局”→“页面设置”→“分隔符”→“分页符”命令

④将光标放置在表格后，执行“页面布局”→“页面设置”→“纸张方向”命令

A. ①②③④　　B. ②③④　　C. ①②

71. 该文档只允许被会议报告者修改，其他人无法进行改动，只能查看，应该(　　)。

A. 为该文档设置打开密码　　B. 将文档标记为最终状态

C. 将文档限制编辑为只读　　D. 建立文档的只读副本

(三)小张使用 PowerPoint 2010 帮助销售总监制作一份演示文稿文件,为季度销售汇报做准备。

72.将“2021 年第一季度销售会议报告”中的表格粘贴到幻灯片中,可为其设置表格样式,下列说法错误的是(　　)。

A.选中表格,在“绘图工具－格式”选项卡中,选择“形状样式”组中的“形状轮廓”选项,设置框线样式

B.直接打开“绘图工具－格式”选项卡,选择“形状样式”组中的“形状轮廓”选项

C.在“开始”选项卡的“段落”组中可以设置表格文本格式

D.双击表格,可打开导入的 Excel 文件,进行表格样式设置

73.为该表格设置了“向内溶解”的动画效果,可对其进行的操作是(　　)。

①设置动画的开始方式为“单击时”

②添加退出的动画效果为“飞出”

③为表格中的标题单独设置动画效果

④更改动画进入的持续时间为 1s

A.①②③④　　B.①②③　　C. ②③④　　D.①②④

74.若想将一个音频作为演示文稿的背景音乐,在放映时全程播放,下列操作最优的是(　　)。

A.插入音频后,执行“音频工具－播放”→“音频选项”→“循环播放,直到停止”命令

B.插入音频后,执行“音频工具－格式”→“音频选项”→“播完返回开头”命令

C.插入音频后,执行“音频工具－格式”→“音频选项”→“循环播放,直到停止”命令

D.插入音频后,执行“音频工具－播放” →“音频选项”→“放映时隐藏”命令

75.若想在演示文稿所有幻灯片的右上角显示公司 Logo 图片,下列操作最优的是(　　)。

A.在“标题幻灯片”右上角插入 Logo 图片,并应用该版式

B.进入幻灯片母版视图,在幻灯片母版右上角插入 Logo 图片

C.在幻灯片第一页右上角插入 Logo 图片,然后依次复制该幻灯片

D.新建幻灯片主题,将 Logo 图片插入到该主题中并应用

计算机考前冲刺卷(二)

第Ⅰ卷

一、单项选择题(本大题共 20 小题,每小题 1 分,共 20 分)在每小题列出的四个备选项中只有一个是符合题目要求的,请将其选出并将答题卡的相应代码涂黑。

1. 计算机能够直接执行的程序是(　　)。

A. 源程序　　B. 机器语言程序

C. 汇编语言程序　　D. PASCAL 语言程序

2. 计算机的主频指的是(　　),用 Hz 表示。

A. 硬盘读写速度　　B. 软盘读写速度

C. 显示器输出速度　　D. 时钟频率

3. 办公自动化(OA)是计算机的一项应用,按计算机应用分类,它属于(　　)。

A. 辅助设计　　B. 科学计算

C. 实时控制　　D. 数据处理

4. 在 16×16 点阵的汉字字库中,存储一个汉字的字模信息需要(　　)个字节。

A. 256　　B. 128

C. 64　　D. 32

5. 程序设计中的算法结构不包括(　　)。

A. 选择结构　　B. 循环结构

C. 顺序结构　　D. 逻辑结构

6. 在 Windows 中打开一个窗口后,通常在其顶部有一个(　　)。

A. 标题栏　　B. 任务栏

C. 状态栏　　D. 工具栏

7. 关于 Windows 系统中的用户账户,下列说法错误的是(　　)。

A. 用户账户有管理员账户、受限账户及来宾账户,不同账户类型有不同的操作权限

B. 计算机管理员账户可更改所有计算机设置

C. 受限账户只许用户更改本用户的设置

D. 所有用户账户登录的用户的“我的文档”文件夹内容一样

8. 下列关于 Windows 剪贴板的叙述中,错误的是(　　)。

A. 剪贴板中的信息可以被多次使用

B. 剪贴板是 Windows 在内存中开辟的一块临时存储区

C. 剪贴板中的信息超过一定数量时,会自动清空,以便节省内存空间

D. 剪贴板的主要功能是在 Windows 文件之间传递信息

9. 在 Word 2010 编辑状态下,使选定的文本加粗的是(　　)组合键。

A. Ctrl+H　　B. Ctrl+I

C. Ctrl+B　　D. Ctrl+U

10. 在 Excel 2010 中,单元格 A1 中的内容是 12,单元格 B1 中的内容是 2,在单元格 A2 中输入“A1+B1”,则在单元格 A2 中显示(　　)。

A. 14　　B. 12

C. 12+2　　D. A1+B1

11. 可以在 PowerPoint 2010 显示文稿中插入图表,目的是(　　)。

A. 可视化地显示文本　　B. 演示和比较数据

C. 显示一个组织结构图　　D. 说明一个进程

12. 下列模型不属于常用的数据模型的是(　　)。

A. 网状模型　　B. 关系模型

C. 概念模型　　D. 层次模型

13. 以下属于 B 类 IP 地址的是(　　)。

A. 126.250.10.33　　B. 129.10.2.11

C. 220.101.1.1　　D. 206.255.10.101

14. 与 IP 地址 192.168.0.1,子网掩码 255.255.255.0,同网段主机的 IP 地址是(　　)。

A. 192.168.0.0　　B. 192.168.0.2

C. 192.168.1.0　　D. 192.168.1.2

15. 在开放系统互连参考模型中,(　　)负责在两个相邻节点间的线路上,无差错地传送数据。

A. 数据链路层　　B. 传输层

C. 网络层　　D. 表示层

16. 下列不属于网页的内容元素的是(　　)。

A. 文字　　B. 计数器

C. 程序　　D. 超链接

17. 音频文件格式有很多种，下列不可能包含人的声音信号的是(　　)格式。

A. MPEG　　B. MP3

C. MIDI　　D. WAV

18. 多媒体技术是(　　)。

A. 一种图像和图形处理技术　　B. 对多种媒体进行处理的技术

C. 超文本处理技术　　D. 文本和图形处理技术

19. 下列选项中，属于虚拟现实技术应用的是(　　)。

A. 网络直播　　B. 电子商务

C. 计算机模拟美容效果　　D. 无人驾驶汽车

20. 2021 年 4 月 28 日，住房和城乡建设部、工业和信息化部印发通知，确定北京、上海、广州、武汉、长沙、无锡 6 个城市为智慧城市基础设施与智能网联汽车协同发展第一批试点城市。智慧城市是在(　　)、云计算等新一代信息技术的支撑下，形成的一种新型信息化的城市形态。

A. 电子商务　　B. 物联网

C. 高铁　　D. 生物科技

二、多项选择题(本大题共 10 小题，每小题 2 分，共 20 分)在每小题列出的四个备选项中至少有两个是符合题目要求的，请将其选出并将答题卡的相应代码涂黑。少涂得 1 分，涂错、多涂或未涂均无分。

21. 下列属于计算机输入设备的有(　　)。

A. 手写板　　B. 扫描仪

C. 鼠标　　D. 打印机

22. 下列计算机软件中，属于系统软件的有(　　)。

A. 操作系统　　B. 编译程序

C. 连接程序　　D. ERP 系统

23. 关于 Word 2010 中的项目符号和编号，下列说法正确的有(　　)。

A. 可以使用“插入”选项卡插入项目符号和编号

B. 可以设置编号的起始页码与编号样式

C. 可自定义项目符号为符号或图片

D. 可自定义项目符号和编号的字体颜色

24. 下列 Excel 公式输入的格式中，正确的有(　　)。

A. =SUM(1,2,…,9,10)　　B. =SUM(E1:E6)

C. =SUM(A1:E7)　　D. =SUM("18","25",7)

25. 在 PowerPoint 2010 的幻灯片浏览视图中，可进行的操作有(　　)。

A. 复制幻灯片　　B. 幻灯片文本内容的编辑修改

C. 设置幻灯片的动画效果　　D. 可以进行“自定义动画”设置

26. 下列选项中，属于 Internet 接入方式的有(　　)。

A. ADSL　　B. HFC

C. 光纤接入　　D. 卫星接入

27. 下列有关电子邮件的说法中，正确的有(　　)。

A. 电子邮件的邮局一般在接收方的个人计算机中

B. 电子邮件是 Internet 提供的一项最基本的服务

C. 通过电子邮件可以向世界上任何一个 Internet 用户发送信息

D. 电子邮件可发送的多媒体信息只有文字和图像

28. 64. Access 2010 的操作查询包括(　　)。

A. 交叉查询　　B. 生成表查询

C. 删除查询　　D. 选择查询

29. 专门的关系运算包括(　　)。

A. 投影　　B. 选择

C. 并　　D. 差

30. 电子商务中采用的主要安全技术有(　　)。

A. DBMS　　B. 数字签名

C. 认证中心　　D. VPN

三、判断题(本大题共 10 小题，每小题 1 分，共 10 分)

31. 汇编语言的书写方式接近于人的思维习惯，使程序更易阅读和理解。(　　)

A. 正确　　B. 错误

32. Windows 7 的回收站是一个系统文件夹。(　　)

A. 正确　　B. 错误

33. 非活动窗口在后台运行，不能接收用户的键盘和鼠标输入等操作。(　　)

A. 正确　　B. 错误

34. 常用的文件压缩软件包括 WinZip 和 WinRAR，为了提高文件的压缩率，都采用了有损压缩方法。(　　)

A. 正确　　B. 错误

35. IP 地址是为每台主机确定的一个地区唯一性的地址。（　　）

A. 正确　　B. 错误

36. 域名不分大小写，域名与域名之间加“：”分隔。（　　）

A. 正确　　B. 错误

37. BMP 是一种声音文件。（　　）

A. 正确　　B. 错误

38. 所有的 HTML 标记都既有起始标记又有结束标记。（　　）

A. 正确　　B. 错误

39. 使用浏览器时，用户需要定期清理浏览器缓存、历史记录及临时文件夹中的内容。（　　）

A. 正确　　B. 错误

40. 区块链采用哈希算法和对称加密算法保证账本的完整性和网络传输的安全。（　　）

A. 正确　　B. 错误

第Ⅱ卷

四、填空题（本大题共 10 小题，每小题 1 分，共 10 分）

41. 二进制运算：$(1001)_2-(111)_2=$_____。

42. 存储器按所处位置的不同，可分为内存储器和_____。

43.

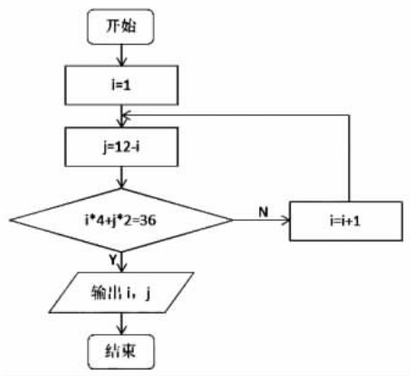

图 1

图 1 所示流程图的输出结果是_____。

44. 微型计算机系统中，20 位地址总线的寻址空间是_____。

45. 统一资源定位符简称_____，是指导 Internet 网络中的每个资源文件统一命名的机制。

46. 通常顶级域名由三个字母组成，net 表示_____机构。

47. 根据网页的生成方式，大致可以分为静态网页和_____。

48. 在声音的数字化中，我们需要将一个连续的声音信号离散化，方法是每隔一段短暂的时间间隔就获取一次声音的幅度值，这称为_____。

49. _____是一种由权威机构证书授权中心发行的包含用户身份等数据信息的权威性电子文档。

50. 非法接收者试图从密文分析出明文的过程称为_____。

五、操作题（本大题共 15 小题，每小题 2 分，共 30 分）

（一）Word 操作题

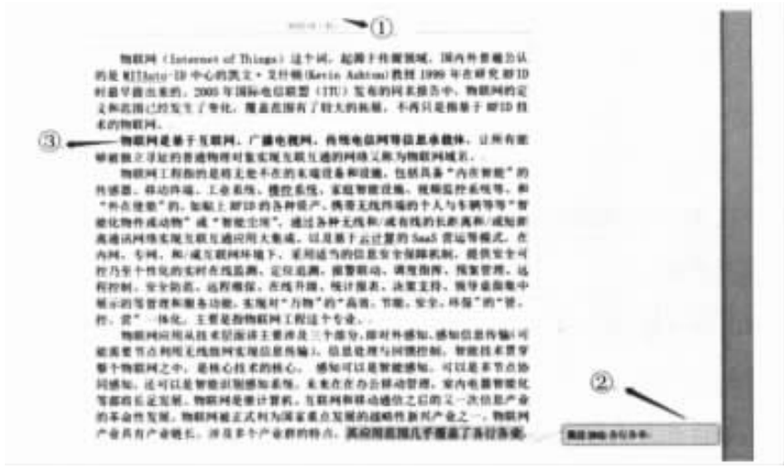

图 2

小王利用 Word 2010 制作了图 2 所示的 Word 文档。请结合所学知识回答下列问题。

51. 要设置①处标注的内容，应使用（　　）选项卡下的命令。

A. 开始　　B. 插入

C. 页面布局　　D. 引用

52. 要想使第三段的对齐方式与第一段保持一致，正确的操作是（　　）。

A. 将光标定位至第三段，单击“开始”选项卡“段落”组中的“分散对齐”命令

B. 将光标定位至第三段，单击“开始”选项卡“段落”组中的“上下对齐”命令

C. 将光标定位至第三段，单击“开始”选项卡“段落”组中的“两端对齐”命令

D. 将光标定位至第三段，单击“开始”选项卡“段落”组中的“居中”命令

53. 对文档进行修改后，会显示②处标注的内容，这表示(　　)。

A. Word 文档添加了批注　　B. Word 文档进入修订状态

C. Word 文档添加了脚注和尾注　　D. Word 文档进入比较状态

54. 对 Word 文档进行编辑处理后，应对 Word 文档进行保存操作，下列操作中不能保存 Word 文档的是(　　)。

A. 单击快速访问工具栏上的“保存”按钮　　B. 按 Shift＋F12 组合键

C. 单击“文件”选项卡中的“保存”命令　　D. 按 Ctrl＋F12 组合键

55. 要设置③处标注的格式，选中文本后，应使用(　　)组合键。

A. Ctrl＋B　　B. Ctrl＋U

C. Ctrl＋I　　D. Ctrl＋A

56. 若想将③处的格式复制到其他文本上，应使用_____按钮。

(二)Excel 操作题

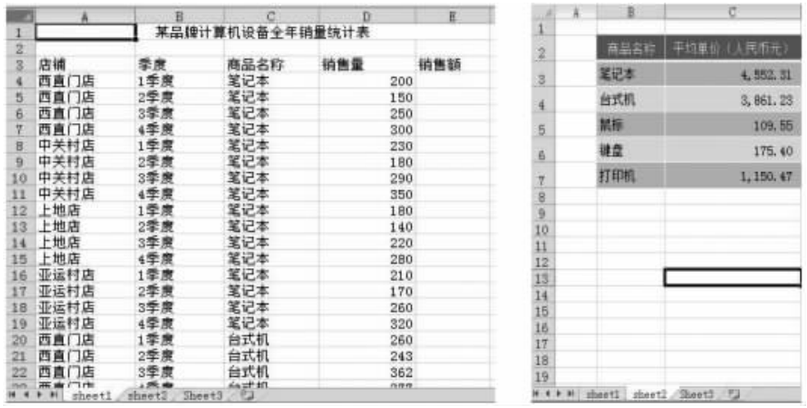

某公司产品部王经理利用 Excel 2010 要对以上数据进行分析。请结合所学知识回答下列问题。

	A	B	C	D	E
1		某品牌计算机设备全年销量统计表			
2					
3	店铺	季度	商品名称	销售量	销售额
4	西直门店	1季度	笔记本	200	
5	西直门店	2季度	笔记本	150	
6	西直门店	3季度	笔记本	250	
7	西直门店	4季度	笔记本	300	
8	中关村店	1季度	笔记本	230	
9	中关村店	2季度	笔记本	180	
10	中关村店	3季度	笔记本	290	
11	中关村店	4季度	笔记本	350	
12	上地店	1季度	笔记本	180	
13	上地店	2季度	笔记本	140	
14	上地店	3季度	笔记本	220	
15	上地店	4季度	笔记本	280	
16	亚运村店	1季度	笔记本	210	
17	亚运村店	2季度	笔记本	170	
18	亚运村店	3季度	笔记本	260	
19	亚运村店	4季度	笔记本	320	
20	西直门店	1季度	台式机	260	
21	西直门店	2季度	台式机	243	
22	西直门店	3季度	台式机	362	

sheet1 sheet2 Sheet3

	A	B	C
1			
2		商品名称	平均单价（人民币元）
3		笔记本	4,552.31
4		台式机	3,861.23
5		鼠标	109.55
6		键盘	175.40
7		打印机	1,150.47

sheet1 sheet2 Sheet3

图 3

57. 如图 3(a)所示，工作表 Sheet1 中的标题“某品牌计算机设备全年销量统计表”在 A1:E1 单元格区域并没有合并，但是仍然可以居中显示。王经理使用了对齐方式中的_____功能。

58. 王经理要计算出图 3(a)中的销售额，但是商品单价在图 3(b)的 Sheet2 工作表中，求销售额＝销售量 * 平均单价，请利用 VLOOKUP 函数求得结果，在 E4 单元格应输入的公式是_____。

59. 王经理要利用分类汇总功能求得每个季度的总销售额，应按照(　　)选项排序。

A. 销售量　　B. 销售额

C. 商品名称　　D. 季度

60. 下列选项中，在“分类汇总”对话框中无法设置的是(　　)。

A. 分类字段　　B. 分类条件

C. 汇总方式　　D. 选定汇总项

61. 如图 3 所示王经理要利用分类汇总功能求得每个季度的总销售额，那么在设置分类汇总对话框时，其选定的汇总项是_____。

62. 王经理在制作完该工作表后，想将其进行备份，需要使用“文件”选项卡下的_____命令。

(三)PowerPoint 操作题

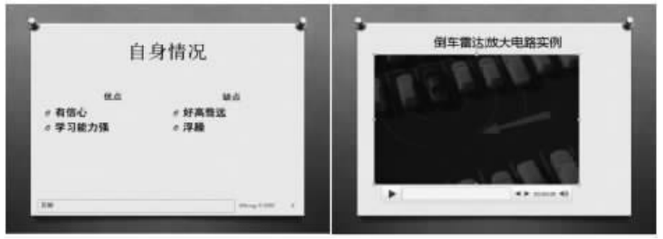

图 4

小张正在制作演示文稿，其中两张如图 4 所示。请根据所学内容回答下列问题。

63. 在图 4 所示的左侧幻灯片中，其中图标可通过(　　)命令添加。

A. 开始→字体　　B. 开始→段落

C. 插入→形状　　D. 插入→符号

64. 在图 4 所示的右侧幻灯片中插入了一段视频，未播放时该视频显示的画面称为_____。

65. 如要修改插入视频的播放时间，可通过(　　)选项卡进行操作

A. 开始　　B. 视频工具—格式

C. 视频工具-播放　　D. 插入

六、综合运用题(本大题共 10 小题，每小题 1 分，共 10 分)请在答题卡各题目指定区域内，将第 66～75 小题答题卡的相应代码涂黑。

张梅梅是某大学的一名大一学生，她发现自己最近的生活费用开销超额，因此使用 Excel

2010 表格来记录每个月个人开支，希望以此做到合理的日常开销。请结合以下三种情景回答相关问题。

（一）张梅梅使用 Excel 2010 在新建的工作律中创建了结构图 5 所示的开支明细表。

	A	B	C	D	E	F	G
1	第三季度开支明细表						
2	时间	服装服饰	饮食	交通	社交	阅读培训	总支出
3	9月	690	420	50	300	100	
4	10月	750	339	50	360	80	
5	11月	600	480	90	400	60	
6	月均开销						

图 5

66. 如图 5 所示，要精确设置标题行的行高，可选择“页面布局”选项卡（　　）组中的命令。

A. 主题　　B. 页面设置

C. 调整为合适大小　　D. 排列

67. 随着记录的增多，若要只查看服装服饰消费高于 600 元的月份记录，以下最适合使用的功能是（　　）。

A. 筛选　　B. 排序

C. 分类汇总　　D. 合并计算

68. 月均开销的计算，以下可以使用的函数为（　　）。

A. MAX　　B. VLOOKUP

C. RANK　　D. AVERAGE

（二）张梅梅想将制作好的表格插入到 Word 2010 文档中进行编辑，整理后保存作为大学生活的回忆录资料。

69. 在 Excel 2010 中执行复制操作后将表格粘贴到 Word 2010 文档中，要将表格所有单元格填充为蓝色，应选择“表格工具－设计”选项卡下的（　　）命令。

A. 边框　　B. 底纹

C. 笔颜色　　D. 绘制表格

70. 若要将插入到 Word 2010 文档中的表格转换成文本，下列操作最优的是（　　）。

A. 选中表格后，执行“表格工具－布局”选项卡中“转换为文本”命令

B. 复制每一个单元格中的数据再在目的位置进行粘贴

C. 选中表格后，单击“擦除”命令擦除所有表格线

D. 使用格式刷进行设置

71. 张梅梅想在该 Word 2010 文档中添加“水印”，应选择“页面布局”选项卡下的（　　）组中的命令进行设置。

A. 稿纸　　B. 页面背景

C. 主题　　D. 页面设置

（三）班级同学一起交流生活体会，张梅梅想使用 PowerPoint 2010 生动形象地向同学们展示开支信息，她需要进行以下设置。

72. 将前面做好的 Excel 2010 表格复制粘贴到 PowerPoint 2010 演示文稿的幻灯片中，并设置表格的“飞入”“自底部”效果，则应进行的设置是（　　）。

A. 进入动画和效果选项　　B. 强调动画和效果选项

C. 进入动画和延迟时间　　D. 强调动画和触发

73. 在幻灯片制作过程中，若想随时观看播放效果，按下（ ）键，可直接从当前幻灯片开始放映演示文稿。

A. F5　　B. Shift＋F5

C. G3　　D. Shift＋G3

74. 张梅梅想单独放映演示文稿中的某些幻灯片，下列操作最优的是（　　）。

A. 为演示文稿设置排练计时　　B. 自定义幻灯片放映

C. 设置放映方式为演讲者放映　　D. 广播幻灯片

75. 张梅梅制作完该演示文稿后，想实现双击该文件即可放映，则需要将演示文稿存为（　　）格式。

A. . pptx　　B. . potx

C. . ppsx　　D. . xml

计算机考前冲刺卷(三)

第Ⅰ卷

一、单项选择题(本大题共 20 小题,每小题 1 分,共 20 分)在每小题列出的四个备选项中只有一个是符合题目要求的,请将其选出并将答题卡的相应代码涂黑。

1. 计算机系统的核心是(　　)。

A. 存储器　　B. 运算器

C. 控制器　　D. CPU

2. 计算机软件系统包括(　　)。

A. 程序、数据和相关的文档　　B. 系统软件和应用软件

C. 数据库管理系统和数据库　　D. 编译系统和办公软件

3. 随机存储器(RAM)的特点是(　　)。

A. RAM 中既可写入信息,也可读出信息

B. RAM 中只能写入信息

C. RAM 中只能读出信息

D. RAM 中既不可写入信息,也不可读出信息

4. 下列四组数依次为二进制、八进制和十六进制,符合要求的是(　　)。

A. 12,78,97　　B. 10,77,98

C. 11,78,19　　D. 12,77,15

5. 下列关于算法的叙述,错误的是(　　)。

A. 软件的主体是程序,程序的核心是算法

B. 算法既可以没有输入也可以没有输出

C. 伪代码、流程图及程序设计语言都可以用来描述算法

D. 同一个问题可以设计不同的算法来解决

6. E－R 方法是(　　)方法的简称。

A. 编码-联系　　B. 实体-关系

C. 编码-关系　　D. 有效-运行

7. 在 Windows 7 中,若将一个文件的属性设置为“只读”,则无法对该文件进行(　　)操作。

A. 修改属性　　B. 移动

C. 删除　　D. 修改内容

8. 若要查找所有以 123 开头的文件,可使用的命令是(　　)。

A. 123 * . ?　　B. 123?. *

C. 123. ???　　D. 123 * . *

9. 在 Windows 7 中,要改变任务栏右端的时间显示形式,如把 14:11 更改为下午 2:11,可使用“控制面板”下的(　　)。

A. “区域和语言”对话框　　B. “日期和时间”对话框

C. 外观和个性化　　D. 系统

10. 在 Word 2010 中,若需要改变选定的文字间距,则应(　　)。

A. 打开“字体”对话框　　B. 打开“段落”对话框

C. 在工具栏区单击鼠标右键　　D. 利用常用工具栏

11. 在 Excel 2010 中,单元格显示一串字符“＃＃＃＃”的原因可能是(　　)。

A. 数据类型错误　　B. 单元格当前宽度不够

C. 公式引用错误　　D. 单元格当前高度不够

12. 要在幻灯片中插入表格、图片、艺术字、视频、音频等元素时,应在“(　　)”选项卡中操作。

A. 文件　　B. 开始

C. 插入　　D. 设计

13. Access 2010 中,在数据表中删除一条记录,被删除的记录(　　)。

A. 可以恢复到原来位置

B. 能恢复,但将被恢复为最后一条记录

C. 能恢复,但将被恢复为第一条记录

D. 不能恢复

14. 下列选项中,为中国的顶级域名的是(　　)。

A. . cn　　B. . ch

C. . chn　　D. . china

15. 下列关于 IPv4 地址的叙述中,正确的是(　　)。

A. 一台主机只能设置一个 IP 地址

B. IP 地址就是计算机的硬件地址

C. IP 地址由网络号和主机号构成

D. 同一台计算机在任意地理位置连入互联网(Internet),其 IP 地址始终不变

16. 下列关于 HTML 的说法错误的是(　　)。

A. 超文本标记语言,标准通用标记语言下的一个应用

B. “超文本”就是指页面内可以包含图片、链接,甚至音乐、程序等非文字元素

C. 超文本标记语言的结构包括“头”部分和“主体”部分,其中“头”部提供关于网页的信息,“主体”部分提供网页的具体内容

D. HTML 文件必须在专门的开发软件中编写，不能在 Windows 的记事本中编写

17. 多媒体计算机系统中，内存和光盘属于(　　)。

A. 感觉媒体　　B. 传输媒体

C. 表现媒体　　D. 存储媒体

18. 分辨率是影响图像质量的重要参数，它基本分为 3 类，其中不包括(　　)。

A. 颜色分辨率　　B. 像素分辨率

C. 图像分辨率　　D. 显示分辨率

19. 防火墙是指(　　)。

A. 一个特定软件

B. 一个特定硬件

C. 执行访问控制策略的一组系统

D. 一批硬件的总称

20. 杭州睿琪软件有限公司所推出的“微软识花”App，只需拍摄花儿照片或选取手机图库中的花儿图片，就可以快速、精确地识别花儿，并通过花语、药用价值等信息，讲述关于花儿的小秘密，让你一秒变身识花达人！这主要应用了(　　)技术。

A. 人工智能　　B. 物联网

C. 虚拟现实　　D. 大数据

二、多项选择题(本大题共 10 小题，每小题 2 分，共 20 分)在每小题列出的四个备选项中至少有两个是符合题目要求的，请将其选出并将答题卡的相应代码涂黑。少涂得 1 分，涂错、多涂或未涂均无分。

21. 计算机的特点主要有(　　)。

A. 具有记忆和逻辑判断能力　　B. 运算速度快，但精度低

C. 可以进行科学计算，但不能处理数据　　D. 存储容量大，通用性强

22. 下列设备中，属于输入设备的有(　　)。

A. 显示器　　B. 打印机

C. 鼠标　　D. 扫描仪

23. 当前广泛使用的程序设计方法包括(　　)。

A. 结构化程序设计方法　　B. 半结构化程序设计方法

C. 面向对象程序设计方法　　D. 无结构化程序设计方法

24 下列属于 Windows 的控制面板功能的项目有(　　)。

A. 磁盘碎片整理　　B. 程序

C. 用户账户和家庭安全　　D. 硬件和声音

25. Access 数据库中表对象中的数据类型包括有(　　)。

A. OLE 对象　　B. 备注

C. 文本　　D. 查阅向导

26. . 以下有关 Internet 的说法中正确的是(　　)。

A. FTP 是客户机/服务器系统，用于在用户计算机和文件服务器之间传递文件

B. 用户通过 Telnet 可以从一台计算机登录到另一台计算机

C. Internet 属于局域网类型

D. 用户不可以直接从网页上、FTP 站点上利用各种软件下载所需内容

27. 有关当前 Internet 中使用的 IP 地址的描述，下列说法正确的是(　　)。

A. 由 32 位二进制数组成

B. 每 8 位二进制数为一组，小组之间用小数点分割

C. 共分为 4 组，小组之间用小数点分割

D. 每组可用相应的十进制数表示

28. 下列各组应用中，属于多媒体技术应用的有(　　)。

A. 计算机辅助教学　　B. 远程登录

C. 远程医疗　　D. 视频会议

29. 下列操作中，可以有效保障计算机安全的有(　　)。

A. 设置用户权限　　B. 更新系统补丁

C. 清理垃圾文件　　D. 设置系统密码

30. 网上购物已成为人们日常生活中重要的一部分，人们利用购物软件购买商品，购物软件对平台上的大量数据进行分析，提供更加符合用户喜好的服务。以上描述涉及的技术有(　　)。

A. 虚拟现实　　B. 电子商务

C. 大数据　　D. 人工智能

三、判断题(本大题共 10 小题，每小题 1 分，共 10 分)

31. 在 ASCII 的编码中，字符“A”和“a”的编码相同。　(　　)

A. 正确　　B. 错误

32. 如果路径中的第一个符号为“\”，则表示从根目录开始，即该路径为相对路径。　(　　)

A. 正确　　B. 错误

33. 程序设计中，如果某个过程或函数直接或间接调用自己，则称为递归调用。　(　　)

A. 正确　　B. 错误

34. 软件可以自由复制，而无需付费。　(　　)

A. 正确　　B. 错误

35. 在 SQL 中,“ORDER BY”的作用是根据某字段排序。 (　　)

A. 正确　　B. 错误

36. FTP 是 Internet 中的一种文件传输服务,它可以将文件下载到本地计算机中。 (　　)

A. 正确　　B. 错误

37. 图像数字化后每个像素所占二进制位数就是该图像所包含的颜色数。 (　　)

A. 正确　　B. 错误

38. 计算机病毒只有在某些条件下被激活之后,才开始起干扰破坏作用。 (　　)

A. 正确　　B. 错误

39. 安全问题是电子政务的首要问题。 (　　)

A. 正确　　B. 错误

40. 增强现实(AR)是一种利用计算机模拟产生虚拟的三维世界,为用户提供各类感官的模拟的技术。 (　　)

A. 正确　　B. 错误

第Ⅱ卷

四、填空题(本大题共 10 小题,每小题 1 分,共 10 分)

41. 二进制数进行“与”运算,11010110∧10110111 的结果是_____。

42. _____是计算机各功能部件之间传送信息的公共通信干线,是由导线组成的传输线束。

43.

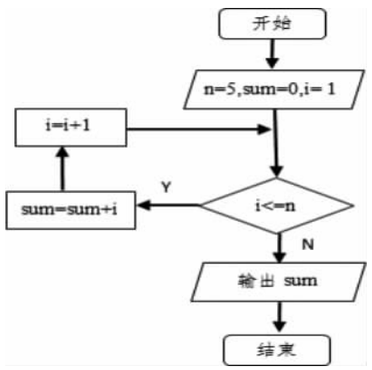

图 1

图 1 所示流程图执行结束后,输出的 sum 的值为_____。

44. _____是用户和计算机的接口。

45. OSI 参考模型的最高层是_____。

46. 通常用于回路测试的 IP 地址是_____。

47. Access 2010 的数据库文件扩展名是_____。

48. 在关系模型中,与二维表中“行”对应的是_____。

49. _____又称为图形加速卡,工作在 CPU 和显示器之间,控制计算机的图形图像的输出。

50. 信息安全所面临的威胁来自于很多方面,大致可分为自然威胁和_____。

五、操作题(本大题共 15 小题,每小题 2 分,共 30 分)

(一)Word 操作题

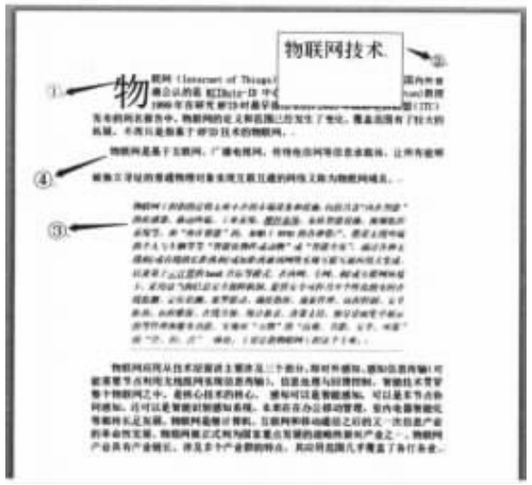

图 2

小于同学利用 Word 2010 制作了图 2 所示的 Word 文档。请结合所学知识回答下列问题。

51. 要设置①处标记的格式,下列操作最优的是(　　)。

A. 单击“开始”选项卡“字体”组中的“首字下沉”命令

B. 单击“开始”选项卡“段落”组中的“首字下沉”命令

C. 单击“插入”选项卡“文本”组中的“首字下沉”命令

D. 单击“插入”选项卡“符号”组中的“首字下沉”命令

52. 文档中②处标记的对象及其环绕方式分别为(　　)。

A. 文本框 嵌入型　　B. 文本框 浮于文字上方

C. 占位符 嵌入型　　D. 占位符 浮于文字上方

53. 文档中③处标记的段落使用了“明显引用”样式,若对“明显引用”样式进行修改,那么③处标记的段落(　　)。

A. 会自动跟随变化　　B. 不会发生任何变化

C. 按 F5 更新后,会跟随变化　　D. 恢复为原来的样式

54. 文档中④处标记的段落与最后一段相比，修改的格式是(　　)。

A. 段前段后间距　　B. 缩进

C. 对齐方式　　D. 行距

55. 要统计最后一个段落的字符数，下列操作最优的是(　　)。

A. 将插入点定位到最后一个段落中，单击“审阅”选项卡中的“字数统计”命令

B. 选中最后一段，单击“审阅”选项卡中的“字数统计”命令

C. 将插入点定位到最后一个段落中，单击“引用”选项卡中的“字数统计”命令

D. 选中最后一段，单击“引用”选项卡中的“字数统计”命令

56. 若想将当前文档保存为 PDF 文档，应使用_____命令。

(二)Excel 操作题

齐老师使用 Excel 2010 在新建工作簿中创建了结构图 3 所示的工作表(部分)，来统计学生入学信息。请结合所学知识回答下列问题。

	A	B	C	D	E	F	G	H	I	J	K
1	学生信息汇总表										
2	学号	姓名	班级	性别	出生日期	年龄	语文	数学	英语	计算机	生源地
3	20220101	李子明	1	男	2003年10月3日	19					天津
4	20220102	张庆	1	男	2002年4月25日	20					河北
5	20220103	张晴晴	1	女	2003年7月8日	19					湖南
6	20220104	朴浩	1	男	2003年2月9日	19					北京
7	20220105	郭子玲	1	女	2003年3月4日	19					江苏
8	20220106	李爱坤	1	女	2003年12月30日	19					浙江
9	20220107	朴树	1	男	2002年6月9日	20					内蒙古
10	20220108	常远	1	男	2004年2月10日	18					浙江
11	20220109	贾贝	1	女	2003年7月8日	19					黑龙江
12	20220110	张琪琪	1	女	2003年11月12日	19					江西

图 3

57. 要将 A1 单元格的内容“学生信息汇总表”在 A1 至 H1 单元格区域水平居中，下列操作最优的是(　　)。

A. 选择 A1 至 H1 单元格区域，在“设置单元格格式”对话框设置“水平对齐”为“居中”

B. 选择 A1 单元格，在“设置单元格格式”对话框设置“水平对齐”为“合并居中”

C. 选择 A1 至 H1 单元格区域，在“开始”选项卡下的“对齐方式”组中设置“合并后居中”

D. 选择 A1 至 H1 单元格区域，单击“开始”选项卡下的“对齐方式”组中“居中”按钮。

58. 该工作表中如果需要输入学生的出生日期，下列输入的格式正确是(　　)。

A. 2000_10_23　　B. 2000/10/23

C. 10/23　　D. 2000 年 10 月 23 日

59. 如果想将学生按照年龄从小到大的次序排序，应该进行的操作是(　　)。

A. 在“排序”对话框中设置主要关键字为“出生日期”，按升序排序

B. 在“排序”对话框中设置主要关键字为“出生日期”，按降序排序

C. 在“排序”对话框中设置主要关键字为“年龄”，按升序排序

D. 在“排序”对话框中设置主要关键字为“年龄”，按降序排序

60. 该班学生共有 53 人，若想要计算男同学的语文和数学成绩之和，可在单元格 E56 中输入公式(　　)。

A. =SUMIF(D3:D55,"男",G3:H54)

B. =SUMIF(D3:D55,"男",G3:H55)

C. =SUM(C3:C56,"男",E3:E49)

D. =COUNTIF(C3:C56,"男",E3:E49)

61. 假设总分已求出，要找出总成绩排名前 10 的同学，下列操作最优的是(　　)。

A. 选中数据清单，在“排序”对话框中设置主要关键字为“总分”，按升序排序

B. 选中数据清单，单击“高级筛选”按钮，设置条件

C. 选中数据清单，在“排序”对话框中设置主要关键字为“总分”，按降序排序

D. 选中数据清单，单击“筛选”按钮，在“总分”列中选择“10 个最大的值”

62. 如果想分别统计出该班级男女同学的各科成绩平均分，你认为最合适的方法是_____。

(三)PowerPoint 操作题

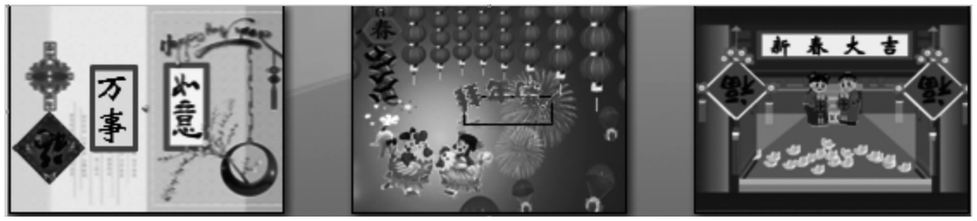

图 4

春节即将到来，小李亲手使用 PowerPoint 2010 制作了一份电子贺卡向远在国外的朋友拜个年，送出她衷心的祝福，效果如图 4 所示。请结合所学知识回答下列问题。

63. 用户希望将部分幻灯片横向显示、部分幻灯片纵向显示，下列操作正确的是(　　)。

A. 使用“设计”选项卡“页面设置”组中的“幻灯片方向”命令设置

B. 使用“页面布局”选项卡“页面设置”组中的“幻灯片方向”命令设置

C. 使用“开始”选项卡“幻灯片”组中的“版式”命令设置

D. 无法实现

64. 设置幻灯片的换片方式时，下列操作正确的是(　　)。

A. “单击鼠标”和“设置自动换片时间”只能二选一

B. “单击鼠标”和“设置自动换片时间”可以同时选择

C. “鼠标移过”和“设置自动换片时间”只能二选一

D. “鼠标移过”和“设置自动换片时间”可以同时选择

65. 为实现演示文稿的自动运行播放，则需要(　　)。

A. 录制旁白　　B. 自定义幻灯片放映

C. 排练计时　　D. 打包成 CD

六、综合运用题(本大题共 10 小题，每小题 1 分，共 10 分)请在答题卡各题目指定区域内，将第 66～75 小题答题卡的相应代码涂黑。

李老师是某高校教务处教师，负责统计今年升学的专升本考试成绩。请结合以下三种情景回答相关问题。

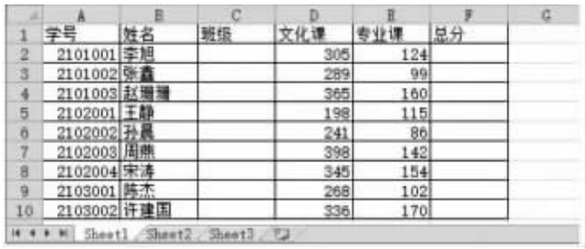

(一)李老师使用 Excel 在新建的工作簿中创建了图 5 所示的专升本成绩登记表，并填入了部分同学的成绩。

	A	B	C	D	E	F
1	学号	姓名	班级	文化课	专业课	总分
2	2101001	李旭		305	124	
3	2101002	张鑫		289	99	
4	2101003	赵增耀		365	160	
5	2102001	王静		198	115	
6	2102002	孙晨		241	86	
7	2102003	周燕		398	142	
8	2102004	宋涛		345	154	
9	2103001	陈杰		268	102	
10	2103002	许建国		336	170	

Sheet1 Sheet2 Sheet3

图 5

66. 若要在 F 列计算出总分成绩(文化课占 60%，专业课占 40%)，应该在 F2 单元格中输入公式(　　)。

A. =(D2+E2)*0.6*0.4　　B. =D2*0.6+E2*0.4

C. =(D2+E2)*0.6/0.4　　D. =D2*0.6*E2*0.4

67. 要分别统计出每个班的文化课以及专业课的平均成绩，下列操作最优的是(　　)。

A. 按“文化课”排序后，再以“班级”为分类字段汇总

B. 按“专业课”排序后，再以“班级”为分类字段汇总

C. 按“班级”排序后，再以“文化课”“专业课”为分类字段汇总

D. 按“班级”排序后，再以“总分”为分类字段汇总

68.

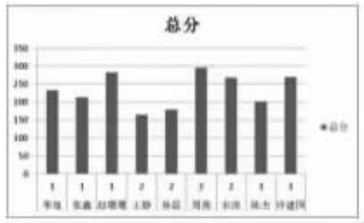

图 6

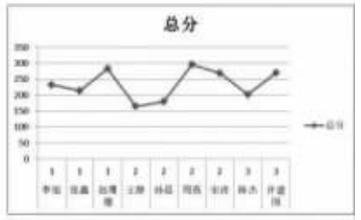

图 7

要想得到如图 6 所示的所有学生的总分对比的图表，但操作结果却如图 7 所示。要将图 7 所示的图表调整为图 6 所示，下列操作正确的是(　　)。

A. 使用“图表工具－布局”选项卡的“更改图表类型”命令

B. 使用“图表工具－设计”选项卡的“更改图表布局”命令

C. 使用“图表工具－格式”选项卡的“更改图表类型”命令

D. 使用“图表工具－设计”选项卡的“更改图表类型”命令

(二)李老师在 Excel 中筛选出总分前 6 名学生的数据(包括学号、姓名、班级、文化课、专业课、总分)，并通过复制粘贴方式将这些数据插入到 Word 文档中成为新的表格。

69. 为使表格更加美观，要为该表格添加边框和底纹，下列说法中正确的是(　　)。

A. 边框线的样式只包含实线和虚线两种

B. 边框线的样式、颜色和宽度都可选择

C. 底纹可以纯色填充但没有图案填充

D. 表格的边框线添加后不可以进行删除

70. 要使表格中的文字都位于每个单元格的最中间，下列操作最优是(　　)。

A. 选中整个表格，选择“开始”选项卡“段落”组中的“居中”按钮

B. 选中整个表格，选择“开始”选项卡“字体”组中的“居中”按钮

C. 选中整个表格，选择“表格工具－布局”选项卡“对齐方式”组中的“水平居中”按钮

D. 选中整个表格，选择“表格工具－设计”选项卡“对齐方式”组中的“水平居中”按钮

71. 为更加直观看到这 6 位同学的排名情况，打算在该表格的最后添加新的一列显示名次，下列操作错误的是(　　)。

A. 选中最后一列，右击，在快捷菜单中选择“插入”命令

B. 光标定位在最后一列的任意单元格，右击，在快捷菜单中选择“插入”命令

C. 选中最后一列，直接按 Tab 键

D. 选中最后一列，选择“表格工具”里“布局”选项卡“行和列”组中的“在右侧插入”按钮

(三)李老师准备在班级工作总结中使用 PowerPoint 展示图 6 所示的图表。

72. 若要为该图表设置“等边三角形”的动画效果，应选用的动画类型是(　　)。

A. 进入　　B. 退出

C. 强调　　D. 动作路径

73. 在放映幻灯片时，若单击该图表即可以打开文件中存储的 Excel 文档，则可以利用(　　)选项卡的“超链接”按钮实现该功能。

A. 插入　　B. 切换

C. 开始　　D. 设计

74. 若想实现上述超链接功能，只能在(　　)视图下操作。

A. 幻灯片浏览　　B. 幻灯片放映

C. 普通　　D. 阅读

75. 李老师只想要将第一张幻灯片的格式背景设置为“信纸”效果，下列操作最优是(　　)。

A. 选中第一张幻灯片，打开“设置背景格式”对话框，选择“填充”→“图片或纹理填充”→“信纸”，单击“关闭”按钮

B. A. 选中第一张幻灯片，打开“设置背景格式”对话框，选择“填充”→“图片或纹理填充”→“信纸”，单击“全部应用”按钮

C. 直接打开“设置背景格式”对话框，选择“填充”→“图片或纹理填充”→“信纸”，单击“关闭”按钮

D. 直接打开“设置背景格式”对话框，选择“填充”→“图片或纹理填充”→“信纸”，单击“重置背景”按钮

计算机考前冲刺卷(四)

第Ⅰ卷

一、单项选择题(本大题共 20 小题,每小题 1 分,共 20 分)在每小题列出的四个备选项中只有一个是符合题目要求的,请将其选出并将答题卡的相应代码涂黑。

1. 冯·诺依曼计算机的基本原理是(　　)。

A. 数据内置　　B. 程序存储

C. 自动计算　　D. 程序外接

2. 按使用器件划分计算机发展史,当前使用的微型计算机是(　　)计算机。

A. 集成电路　　B. 晶体管

C. 电子管　　D. 超大规模集成电路

3. CPU 不能直接访问的存储器是(　　)。

A. ROM　　B. Cache

C. RAM　　D. 硬盘

4. 下列设备中,不属于输出设备的是(　　)。

A. 打印机　　B. 显示器

C. 鼠标　　D. 绘图仪

5. 在程序设计和软件设计当中,我们遇到大而复杂的问题需要解决的时候,常常采用“自顶而下,(　　)”的模块化基本思想。

A. 逐步求精　　B. 自左向右

C. 逐步具体　　D. 逐层结合

6. 给出下面的算法:

第一步,m=a;

第二步,若 b<m,则 m=b;

第三步,若 c<m,则 m=c;

第四步,若 d<m,则 m=d;

第五步,输出 m。

该算法表示(　　)。

A. 求出 a,b,c,d 中最大值　　B. 求出 a,b,c,d 中最小值

C. 将 a,b,c,d 由小到大排序　　D. 将 a,b,c,d 由大到小排序

7. 为了解决不同文件可以使用相同名字的问题,通常在文件系统中采用(　　)。

A. 重名解释　　B. 通配符

C. 文件扩展名　　D. 多级目录

8. 在 Windows 7 中,“回收站”中的文件或文件夹仍然保存在(　　)中。

A. 内存　　B. 硬盘

C. 光盘　　D. 软盘

9. 在 Windows 资源管理器中,查看图片文件最好使用(　　)窗口显示模式。

A. 缩略图　　B. 大图标

C. 小图标　　D. 详细资料

10. 在 Word 2010 中,可以很直观地改变段落的缩进方式,调整左右边界和改变表格的列宽,应该利用(　　)。

A. 字体　　B. 样式

C. 标尺　　D. 编辑

11. 在 Excel 2010 中,若对工作表中的记录进行筛选操作,下列说法错误的是(　　)。

A. 打印时不会被打印　　B. 被暂时隐藏,可恢复

C. 筛选掉的记录永远丢失　　D. 在预览时不会被显示

12. 在 PowerPoint 2010 中,为幻灯片中设置切换效果时,可以添加(　　)。

A. 文字　　B. 图片

C. 声音　　D. 视频

13. 现有关系 R、S、T,如图 1 所示。由 R 和 S 得到 T 的关系运算是(　　)。

关系 R

考生号	姓名	性别
20220105	李青	男
20220106	冯浩	男
20220107	张子琪	女

关系 S

考生号	自考成绩	级别
20220105	99	A
20220107	96	A

关系 T

考生号	姓名	性别	自考成绩	级别
20220105	李青	男	99	A
20220107	张子琪	女	96	A

图 1

A. 投影　　B. 选择

C. 笛卡尔积　　D. 自然连接

14. Internet 上有许多应用,其中可以用来访问远端计算机的是(　　)。

A. E-mail　　B. Telnet　　C. WWW　　D. FTP

15. 已知用户登录名为 hzt，用户所在的邮件服务器名为 126. com，则正确的电子邮件地址是（　　）。

A. @hzt. 126. com　　B. 126. com@ hzt

C. @126. com. hzt　　D. hzt@126. com

16. 下列关于 HTML 的说法错误的是（　　）。

A. 超文本标记语言，标准通用标记语言下的一个应用

B. “超文本”就是指页面内可以包含图片、链接，甚至音乐、程序等非文字元素

C. 超文本标记语言的结构的“头”部分提供关于网页的信息，“主体”部分提供网页的具体内容

D. HTML 文件必须在专门的开发软件中编写，不能在 Windows 的记事本中编写

17. 以下对音频文件格式的描述中，正确的是（　　）。

A. WAV 文件通常比 MP3 文件小

B. 可以从 CD、磁带、麦克风等录制自己的 MIDI 文件

C. MIDI 文件通常比 MP3 文件大

D. 可以从 CD、磁带、麦克风等录制 WAV 文件

18. 石楠同学用智能手机拍摄了一幅千万像素的照片，发送到微信朋友圈时，未采用原图发送，当好友下载时，该图片不会发生变化的是（　　）。

A. 分辨率　　B. 失真度

C. 文件格式　　D. 文件大小

19. （　　）是信息安全与保密的核心和关键。

A. 防火墙技术　　B. 反病毒技术

C. 密码技术　　D. 虚拟专用网技术

20. 京东慧眼是一门新兴技术，京东通过京东慧眼进行大量的市场分析、用户分析、商品属性分析和用户消费趋势分析，可以更好地了解市场和用户的消费需求。根据上述内容可知，京东慧眼属于计算机新技术中（　　）技术的应用。

A. 大数据　　B. 物联网

C. 云计算　　D. 人工智能

二、多项选择题（本大题共 10 小题，每小题 2 分，共 20 分）在每小题列出的四个备选项中至少有两个是符合题目要求的，请将其选出并将答题卡的相应代码涂黑。少涂得 1 分，涂错、多涂或未涂均无分。

21. 下列四条叙述中，不正确的有（　　）。

A. 字节通常用英文单词“bit”来表示

B. 目前广泛使用的 Pentium 机其字长为 5 个字节

C. 计算机存储器中将 8 个相邻的二进制位作为一个单位，这种单位称为字节

D. 微型计算机的字长并不一定是字节的倍数

22. 关于汉字外码，下列说法不正确的有（　　）。

A. 汉字外码是用于将汉字输入到机器内所使用的编码

B. 一个好的外码应具有编码短、重码少、好学好记等特点

C. 汉字外码一定是等长编码

D. 汉字外码有音码、形码和字模点阵码

23. 下列关于计算思维的描述，正确的有（　　）。

A. 计算思维是运用计算机科学的基础概念进行问题求解、系统设计以及人类行为理解等涵盖计算机科学之广度的系列思维活动

B. 计算思维的本质是抽象与自动化

C. 计算思维是人的思维，不是计算机的思维

D. 计算机是分析和解决问题的能力，而不是刻板的操作技能

24. 在 Word 2010 中，可以将“编辑状态”在“插入”与“改写”间切换的操作有（　　）。

A. 交替按键盘上的 Insert 键

B. 通过“文件”选项卡→“自定义”设置

C. 通过“插入”选项卡→“符号”设置

D. 单击状态栏显示的“插入/改写”区

25. 在 Excel 2010 工作表中单元格 A1 到 A3 求和，正确的公式有（　　）。

A. ＝A1＋A2＋A3　　B. ＝SUM(A1＋A3)

C. ＝SUM(A1:A3)　　D. ＝(A1＋A2＋A3)

26. PowerPoint 2010 文档在制作完成后，可以保存为（　　）文件。

A. 演示文稿　　B. 演示文稿模板

C. Web 页　　D. JPEG

27. 以下属于 Access 2010 操作查询的是（　　）。

A. 筛选查询　　B. 追加查询

C. 删除查询　　D. 新建数据查询

28. 下列关于电子邮件的叙述正确的是（　　）。

A. 发送成功后，将直接抵达收件人的计算机

B. 发送和接收电子邮件时使用的应用层协议都是 SMTP

C. 每个电子邮箱都有一个唯一的邮箱地址

D. 电子邮件的收件人地址可以不止 1 个

29. 下列关于病毒传播途径的说法正确的是（　　）。

A. 不带病毒的 CD-ROM 光盘，在不同计算机上使用可能传播病毒

B. 除了应用程序外，一些其他类型的文件也可能感染并传播病毒

C. 只要没有进行浏览或下载操作，联网的计算机就不会感染并传播病毒

D. 随着网络的延伸、5G 技术的发展，手机等手持设备也会通过无线电波传播病毒

30. 云计算的特性包括(　　)。

A. 简便的访问　　B. 高可信度

C. 经济型　　D. 按需计算与服务

三、判断题(本大题共 10 小题，每小题 1 分，共 10 分)

31. 事务处理、情报检索和知识系统等是计算机在科学计算领域的应用。　(　　)

A. 正确　　B. 错误

32. 只要将文件属性设置为“隐藏”，便无法显示该文件。　(　　)

A. 正确　　B. 错误

33. 子网掩码可以用来判断任意两台计算机的 IP 地址是否属于同一子网。　(　　)

A. 正确　　B. 错误

34. Access 2010 可同 Word、Excel 等办公软件进行数据交换和共享。　(　　)

A. 正确　　B. 错误

35. HTML5 是超文本标记语言的第 5 版本，该版本支持多设备跨平台使用。　(　　)

A. 正确　　B. 错误

36. 调制解调器的主要功能是实现数字信号的放大与整形。　(　　)

A. 正确　　B. 错误

37. 矢量图形进行放大后，仍能保持原来的清晰度，且色彩不失真。　(　　)

A. 正确　　B. 错误

38. 计算机职业道德包括不应该复制或利用没有购买的软件，不应该在未经他人许可的情况下使用他人的计算机资源。　(　　)

A. 正确　　B. 错误

39. 新华社与搜狗公司合作，成功开发了虚拟主播“新小萌”，以新华社主播为原型，栩栩如生地模仿了该主播的言谈举止，“新小萌”的开发主要使用了人工智能技术。　(　　)

A. 正确　　B. 错误

40. 微信支付、支付宝支付、滴滴打车等都体现着大数据在生活中的应用。　(　　)

A. 正确　　B. 错误

第Ⅱ卷

四、填空题(本大题共 10 小题，每小题 1 分，共 10 分)

41. 国标码 GB 2312—1980 规定的汉字编码，每个汉字用_____个字节表示。

42. 已知英文字母 m 的 ASCII 码值为 6DH，那么码值为 4DH 的字母是_____。

43.

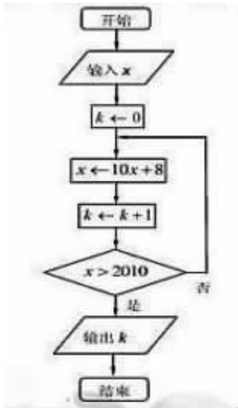

图 2

按图 2 所示的流程图运算，若输入 x=8，则输出 k=_____。

44. 内存中的每一个存储的单元都被赋予一个唯一的序号，该序号称为

45. 在 Windows 7 操作系统中，同时选定多个不连续的文件应该按住_____键。

46. 在关系数据库中，一个属性的取值范围叫做一个_____。

47. 在结构化程序设计中，有一种结构能根据给定条件，判断是否需要反复执行某一段程序，这种结构称为_____结构。

48. 为了增强机构内部网络的安全性，在内部网和外部网之间构成的保护屏障是_____。

49. Virtual Reality 的含义是_____。

50. _____是一种由权威机构证书授权中心发行的包含用户身份等数据信息的权威性电子文档。

五、操作题(本大题共 15 小题，每小题 2 分，共 30 分)

(一)Word 操作题

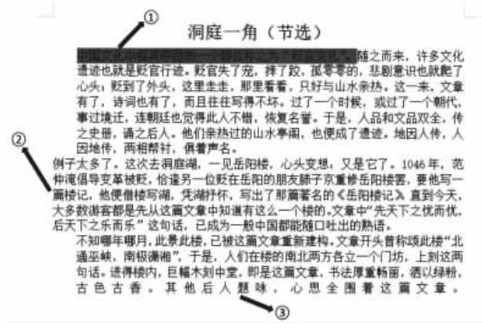

小章接到通知制作一份文档，他利用 Word 2010 制作了图 3 所示的 Word 文档。请结合所学知识回答下列问题。

洞庭一角（节选）

[redacted]随之而来，许多文化遗迹也就是贬官行迹。贬官失了宠，摔了跤，孤零零的，悲剧意识也就爬了心头；贬到了外头，这里走走，那里看看，只好与山水亲热。这一来，文章有了，诗词也有了，而且往往写得不坏。过了一个时候，或过了一个朝代，事过境迁，连朝廷也觉得此人不错，恢复名誉。于是，人品和文品双全，传之史册，诵之后人。他们亲热过的山水亭阁，也便成了遗迹。地因人传，人因地传，两相帮衬，俱著声名。

例子太多了。这次去洞庭湖，一见岳阳楼，心头变想，又是它了。1046 年，范仲淹倡导变革被贬，恰逢另一位贬在岳阳的朋友滕子京重修岳阳楼罢，要他写一篇楼记。他便借楼写湖，凭湖抒怀，写出了那篇著名的《岳阳楼记》。直到今天，大多数游客都是先从这篇文章中知道有这么一个楼的。文章中“先天下之忧而忧，后天下之乐而乐”这句话，已成为一般中国都能随口吐出的熟语。

不知哪年哪月，此景此楼，已被这篇文章重新建构。文章开头曾称颂此楼“北通巫峡，南极潇湘”，于是，人们在楼的南北两方各立一个门坊，上刻这两句话。进得楼内，巨幅木刻中堂，即是这篇文章，书法厚重畅丽，洒以绿粉，古色古香。其他后人题咏，心思全围着这篇文章。

图 3

51. 文档中①处标记是为文本设置了(　　)。

A. 字符底纹　　B. 文字颜色

C. 字符边框　　D. 带圈字符

52. 小章编辑文档时,误将文档中②处标记的文本设置成图中所示格式(文档内容超出了页边界),现在需要对格式进行调整,下列操作最优是(　　)。

A. 单击“开始”选项卡“字体”组的对话框启动器,在“字体”对话框中进行设置

B. 单击“开始”选项卡“段落”组的对话框启动器,在“段落”对话框中进行设置

C. 单击“页面布局”选项卡“页面设置”组的对话框启动器,在“页面设置”对话框中进行设置

D. 单击“开始”选项卡“样式”组的对话框启动器,在“样式”窗格中进行设置

53. 文档中③处标记的文本使用的对齐方式为(　　)。

A. 居中　　B. 两端对齐

C. 分散对齐　　D. 首行对齐

54. 小章编辑当前文档后,需要新建一个空白文档进行新的文档编辑,应使用的组合键是(　　)。

A. Ctrl+M　　B. Ctrl+N

C. Ctrl+O　　D. Ctrl+P

55. 小章想将该文档以所见即所得的形式进行编辑,应在_____视图下进行操作。

56. 当文档制作完成后,可以使用 Word 中提供的_____功能检查文档中可能存在的拼写或语法错误。

(二)Excel 操作题

在期末考试结束后,李老师使用 Excel 2010 制作了“计算机基础成绩表”,如图 4 所示。请结合所学知识回答下列问题。

	A	B	C	D	E	F	G
1	计算机基础成绩表						
2	学号	姓名	平时成绩	期中成绩	期末成绩	总成绩	名次
3	20190301	吴大力	78	76	87		
4	20190302	赵伟洪	87	65	78		
5	20190303	刘红红	77	78	87		
6	20190304	张伟国	65	67	65		
7	20190305	张胡康	56	54	51		
8	20190306	孙小晶	63	67	58		
9	20190307	于波海	87	85	81		
10	20190308	郭聚波	76	78	87		
11	20190309	张阳阳	92	89	95		
12	20190310	李俊明	59	67	77		
13	20190311	刘晓翔	63	87	60		
14	20190312	高梦雨	75	90	92		
15	20190313	何兰强	74	86	88		
16	20190314	王雨	82	93	97		
17	20190315	赵明城	99	89	95		
18	20190316	将小亮	42	68	70		
19	20190317	黄琴	85	91	82		
20	20190318	尹翔宇	87	86	96		
21	20190319	周东宇	90	94	81		
22	20190320	习小圆	76	69	73		

图 4

57. 在工作表中输入“学号”列的信息,下列操作正确的是(　　)。

A. 直接输入数字学号,设置左对齐,设置单元格格式为左上角有三角符号

B. 在 A3 单元格中,输入英文单引号,然后输入数字“20190301”,回车后,拖动该单元格的填充柄到目标位置即可

C. 在 A3 单元格中,输入英文等号,然后输入数字“20190301”,回车后,拖动该单元格的填充柄到目标位置即可

D. 在 A3 单元格中,直接输入数字“20190301”,回车后,拖动该单元格的填充柄到目标位置即可

58. 如图 4 所示,要对 A1 单元格中的文字“计算机基础成绩表”设置为在 A1:G1 单元格区域合并居中,下列操作正确的是(　　)。

A. 选中 A1:G1 区域,执行“开始”选项卡“对齐方式”组中的“合并后居中”命令

B. 选中 A1:G1 区域,执行“开始”选项卡“对齐方式”组中的“跨越合并”命令

C. 选中 A1:G1 区域,执行“开始”选项卡“对齐方式”组中的“合并单元格”命令

D. 把 A1 单元格中的文本剪切到 D1 单元格中

59. 要计算总成绩,下列操作不正确的是(　　)。

A. 在 F3 单元格中输入“=C3+D3+E3”,回车后双击该单元格的填充柄

B. 在 F3 单元格中输入“=C3+D3+E3”,回车后拖动该单元格的填充柄到 F22

C. 在 F3 单元格中输入“=SUM(C3:E3)”,回车后双击该单元格的填充柄

D. 在 F3 单元格中输入“=SUM(MYMCMYM3:MYMEMYM3)”,回车后双击该单元格的填充柄

60.

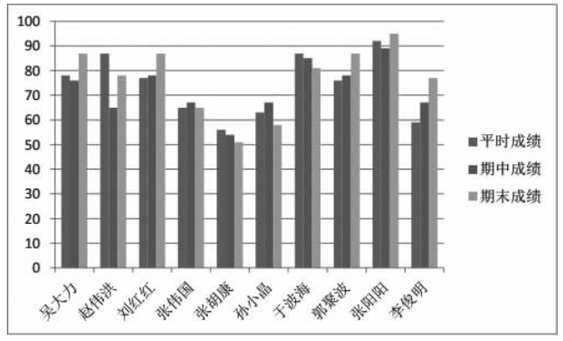

图 5

如图 4 所示,把学号前 10 位的同学的姓名、平时成绩、期中成绩和期末成绩生成如图 5 所示的图表,下列说法不正确的是(　　)。

A. 选择 B2:E12 单元格区域,按 F11 键可生成图表

B. 已经生成的图表可以进行数据源的改变

C. 图表数据源改变，相应的图表数据系列会自动改变

D. 改变图表中的数据系列的值，与系列对应的工作表数据也会自动变化

61. 要根据总分填入名次，下列操作正确的是(　　)。

A. 在 G3 单元格中输入“＝RANK(MYMFMYM3，MYMFMYM3：MYMFMYM22)”，回车后双击该单元格的填充柄

B. 在 G3 单元格中输入“＝RANK(F3，MYMFMYM3：MYMFMYM22)”，回车后双击该单元格的填充柄

C. 在 G3 单元格中输入“＝RANK(F3，MYMF3：MYMF22)”，回车后双击该单元格的填充柄

D. 在 G3 单元格中输入“＝RANK(MYMFMYM3，F3：F22)”，回车后双击该单元格的填充柄

62. 如上题的名次填写要求，李老师认为在 G3 单元格中输入“＝RANK(MYMF3，FMYM3：FMYM22)”，回车后双击该单元格的填充柄，也会得到正确的结果，你认为这种做法对么？请解释一下相应的原因。

(三)PowerPoint 操作题

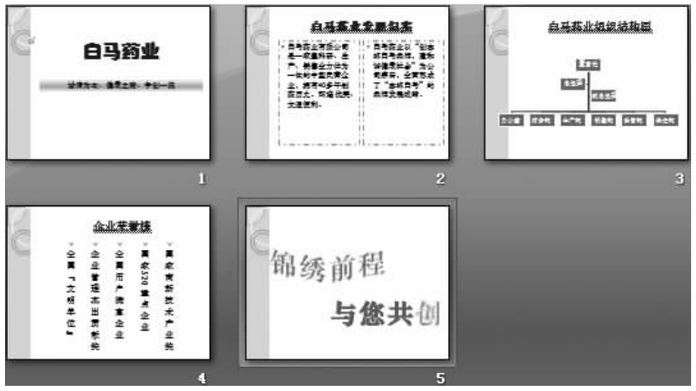

图 6

小李是白马药业的宣传部经理，他使用 PowerPoint 2010 制作了一份公司简介演示文稿，如图 6 所示。请结合所学知识回答下列问题。

63. 小李想在每一张幻灯片左上角添加公司产品商标，下列操作最优的是(　　)。

A. 利用母版功能，在主母版中的左上角相应位置插入商标图片

B. 将商标图片依次插入到每一张幻灯片的左上角

C. 在第一张幻灯片中插入商标，然后复制该幻灯片

D. 使用“格式刷”功能

64. 要使得幻灯片播放的过程中可以跳转到任意的某一张幻灯片，可以使用的方法(　　)。

A. 幻灯片切换　　B. 动作按钮

C. 动画　　D. 超链接

65. 小李在制作完成演示文稿后，将其保存为(　　)类型的文件后，可以自动播放该文稿。

A. . pptx　　B. . potx

C. . ppsx　　D. . rtf

六、综合运用题(本大题共 10 小题，每小题 1 分，共 10 分)请在答题卡各题目指定区域内，将第 66～75 小题答题卡的相应代码涂黑。

张琪是某高等院校一名教务老师，她负责统计计算机应用一班第一学期的学生成绩。请结合情景回答相关问题。

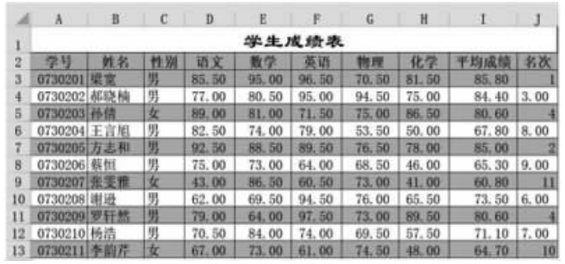

(一)张琪制作了一份 Excel 学生成绩表，并对学生的名次进行了排序，如图 7 所示。

	A	B	C	D	E	F	G	H	I	J
1	学生成绩表									
2	学号	姓名	性别	语文	数学	英语	物理	化学	平均成绩	名次
3	0730201	梁宠	男	85.50	95.00	96.50	70.50	81.50	85.80	1
4	0730202	郝晓楠	男	77.00	80.50	95.00	94.50	75.00	84.40	3.00
5	0730203	孙倩	女	89.00	81.00	71.50	75.00	86.50	80.60	4
6	0730204	王言旭	男	82.50	74.00	79.00	53.50	50.00	67.80	8.00
7	0730205	方志和	男	92.50	88.50	89.50	76.50	78.00	85.00	2
8	0730206	蔡恒	男	75.00	73.00	64.00	68.50	46.00	65.30	9.00
9	0730207	张雯雅	女	43.00	86.50	60.50	73.00	41.00	60.80	11
10	0730208	谢逊	男	62.00	69.50	94.50	76.00	65.50	73.50	6.00
11	0730209	罗钰然	男	79.00	64.00	97.50	73.00	89.50	80.60	4
12	0730210	杨浩	男	70.50	84.00	74.00	69.50	57.50	71.10	7.00
13	0730211	李韵芹	女	67.00	73.00	61.00	74.50	48.00	64.70	10

图 7

66. 名次列中排序数字有的不带小数位数，有的带小数位数，现需要修改为统一格式，最优的操作是(　　)。

A. 选中每个单元格，依次设置单元格格式

B. 按 Ctrl 键，依次选中带小数位数的单元格，然后批量设置格式

C. 选中 J 列，右击，选择“设置单元格格式”命令，然后在“数字”选项卡设置

D. 由于设置了表格样式，所以名次变成带小数格式，只需要清除格式就可以变成不带小数点格式

67. 该表格套用了内置的表格样式，现在需要将样式清除，下列操作方法正确的是(　　)。

A. 单击数据区域，然后单击“表格工具－布局”选项卡中“表格样式”组的“其他”按钮，在下拉列表中选择“清除”命令

B. 单击数据区域，然后单击“表格工具－设计”选项卡中“表格样式”组的“其他”按钮，在下拉列表中选择“清除”命令

C. 单击数据区域，然后单击“表格工具”选项卡中“表格样式”组的 “其他”按钮，在下拉列表中选择“清除”命令

D. 在下拉列表中选择“清除”命令

68. 想要计算学生名次，应在 J3 单元格中输入公式_____。

(二)张琪要将前面制作好的表格插入到名为“学生成绩”的 Word 文档中进行相应编辑。

69. 执行复制粘贴操作将表格插入 Word 文档中后，要将所有表格填充为蓝色，应选择“表格

工具－设计”选项卡下的(　　)命令。

A. 边框　　B. 底纹

C. 笔颜色　　D. 笔样式

70. 由于表格太宽，导致超出了页面范围，下列不能实现将表格调整至页面范围内的方法是(　　)。

A. 调整表格大小　　B. 调整纸张大小

C. 调整纸张方向　　D. 调整字体大小

71. 为了使得 C3:J13 成绩数据不被随意修改，下列操作最优的是(　　)。

A. 隐藏关键数据行　　B. 隐藏工作表

C. 允许用户编辑区域　　D. 保护工作簿

(三)张琪要使用 PowerPoint 2010 制作一份演示文稿，为工作总结提供数据分析。

72. 新建演示文稿后，想将“学生成绩”Word 文档中的数据导入到幻灯片中，下列操作最优的是(　　)。

A. 执行“插入”→“对象”→“由文件创建”命令

B. 执行“文件”→“新建”→“根据现有内容新建”命令

C. 执行“开始”→“新建幻灯片”→“幻灯片(从大纲)” 命令

D. 依次复制粘贴文本到合适位置

73. 根据需要，要在第 2 张和第 3 张幻灯片之间插入新的幻灯片，下列操作正确的是(　　)。

①选中第 2 张幻灯片，右击，在快捷菜单中选择“新建幻灯片”命令

②选中第 2 张幻灯片，单击“插入”选项卡中的“新建幻灯片”命令

③选中第 2 张幻灯片，单击“开始”选项卡中的“新建幻灯片”命令

④选中第 3 张幻灯片，单击“开始”选项卡中的“新建幻灯片”命令

A. ①②③④　　B. ②③④

C. ②③　　D. ①③

74. 在演示文稿中插入了一个学生成绩图表，为其添加动画后，若想依次显示每门课程成绩，可以选用的动画效果是(　　)。

A. 按系列　　B. 按类别

C. 按系列中的元素　　D. 作为一个对象

75. 为了保证制作的演示文稿不被意外情况打断而导致内容丢失，可使用 PowerPoint 2010 的(　　)功能。

A. 自动保存　　B. 保存

C. 无间断保存　　D. 另存为